Solução: A primeira, a terceira, e a quinta.

Quais das figuras seguintes se podem desenhar com um só traço?

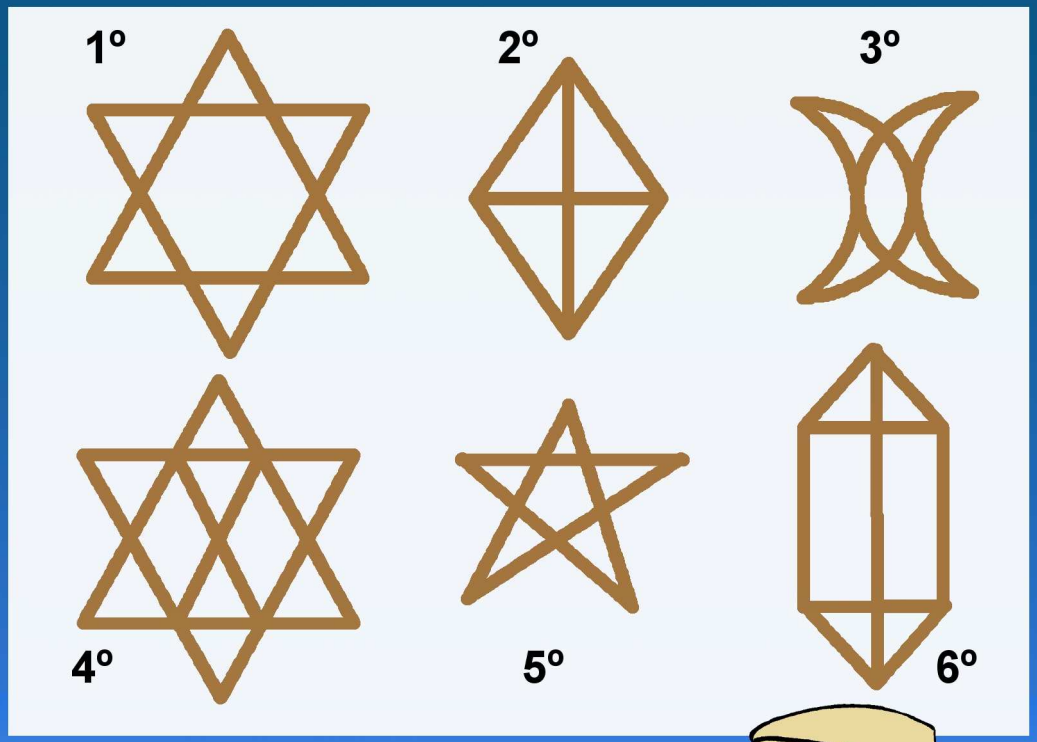

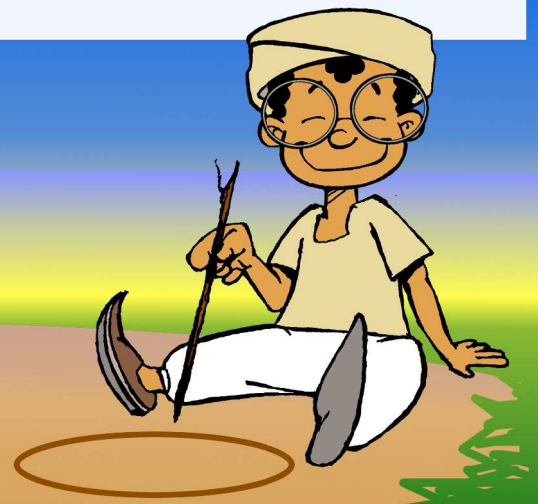

Concepção: Professores e alunos do Departamento de Matemática da Faculdade de Ciências e Tecnologia da Universidade de Coimbra e da Physis - Associação Portuguesa de Estudantes de Física.

Ciência Inovação 2010
Ciência Viva
Agência Nacional para a Cultura Científica e Tecnológica
Governo da República Portuguesa
União Europeia FEDER

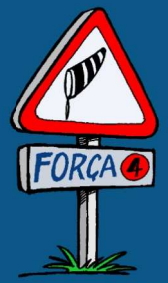

ZÉFIRO

Concepção gráfica: Yann Thual

Projecto Aprender a Brincar do Hospital Pediátrico de Coimbra www.mat.uc.pt/aprender

O Zéfiro quer plantar 10 árvores no seu jardim por forma a obter 5 filas com 4 árvores cada uma. Será que o podes ajudar?

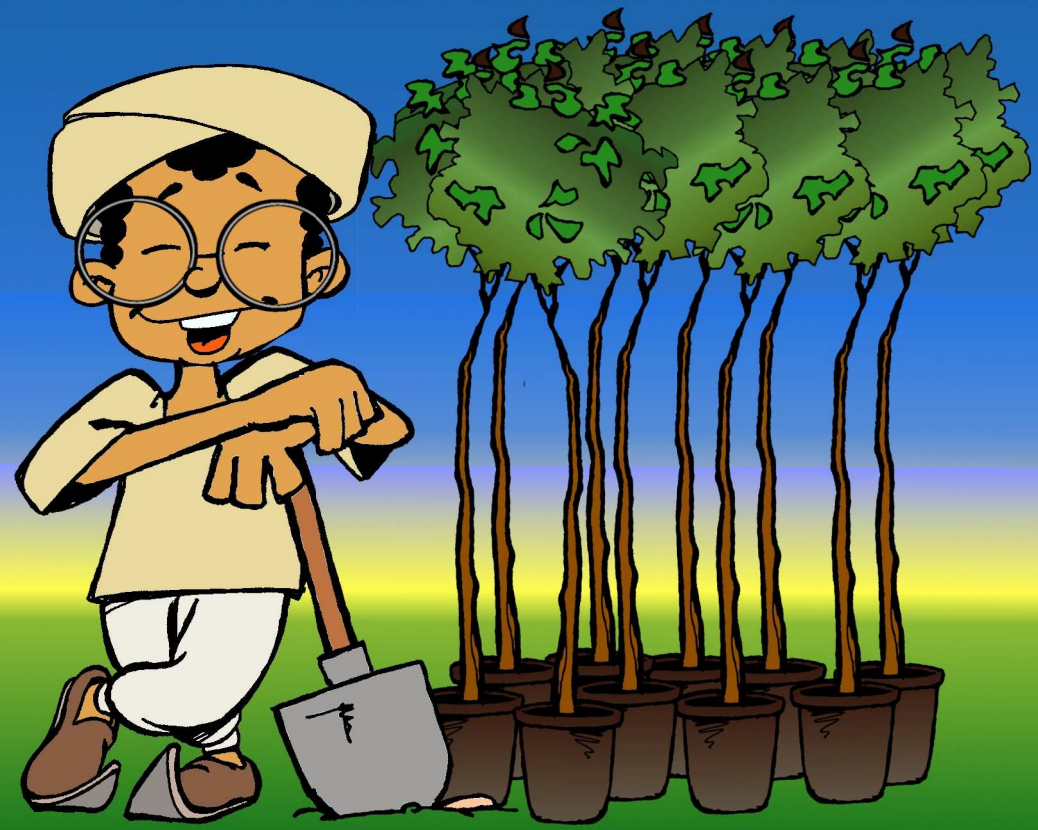

Sugestão: Procura a solução nas estrelas.

O Zéfiro desenhou uma estrela com uma propriedade mágica.

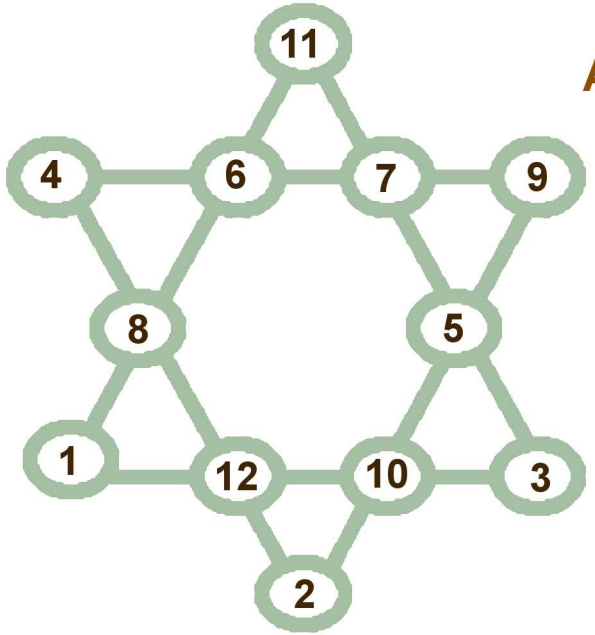

A soma dos números que se encontram em cada uma das seis filas é sempre igual a 26.

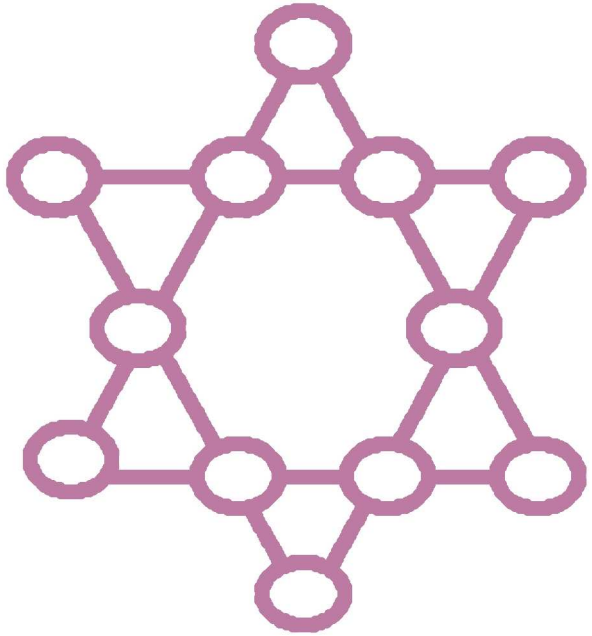

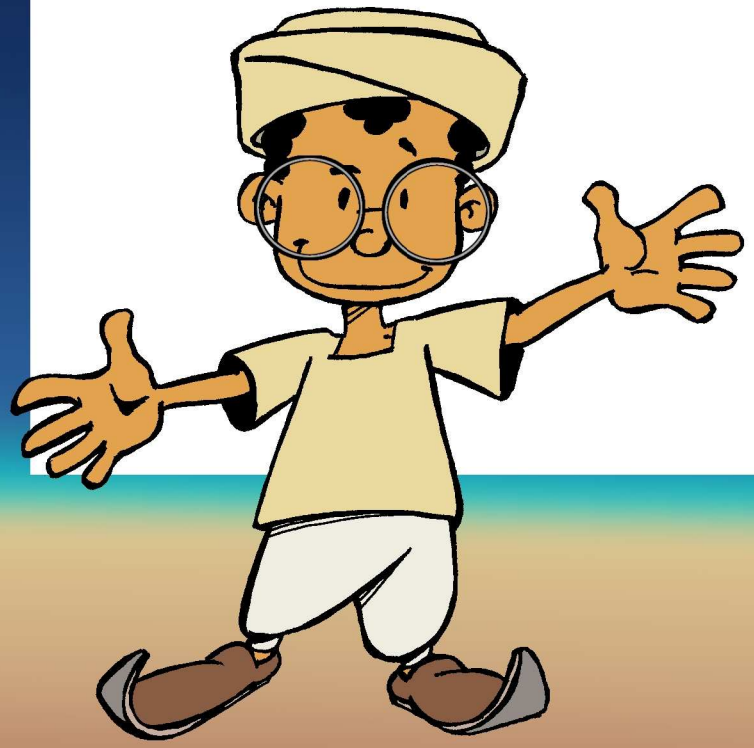

Como poderias aperfeiçoar a estrela por forma a que, para além das filas, também a soma dos números das pontas seja igual a 26?

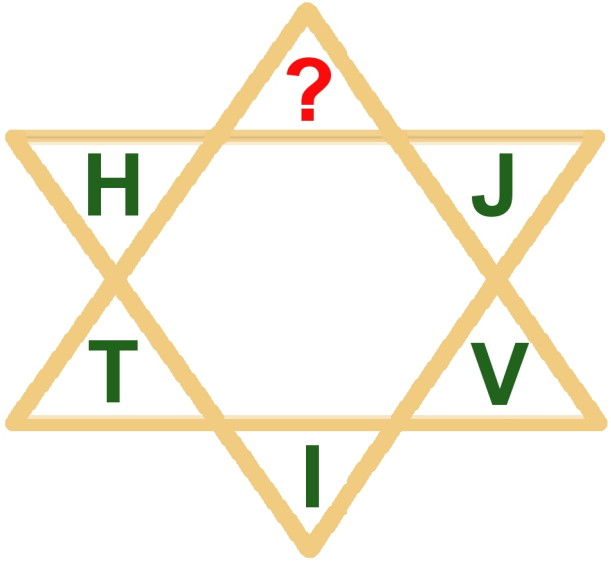

Qual a letra que falta?

Solução: A letra U (o I é a que está entre o H e o J; o U é a que está entre o T e o V).