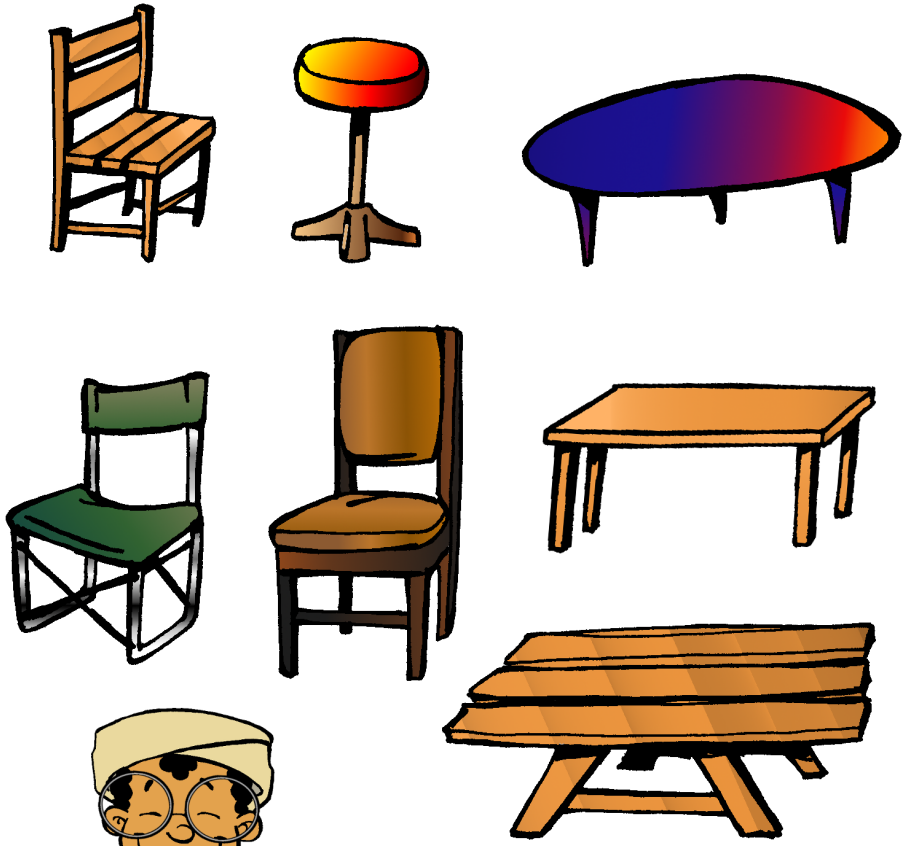

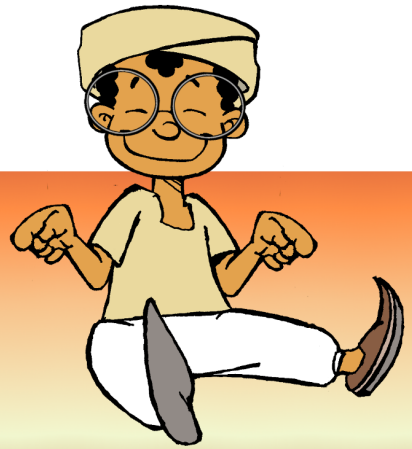

Descobre de quantas formas diferentes podes combinar uma mesa com uma cadeira de entres as opções dadas na figura.

Solução: 12

Concepção: Professores e alunos do Departamento de Matemática da Faculdade de Ciências e Tecnologia da Universidade de Coimbra e da Physis - Associação Portuguesa de Estudantes de Física.

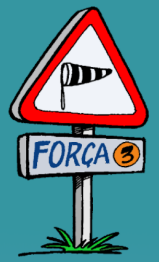

ZÉFIRO

Concepção gráfica: Yann Thual

Projecto Aprender a Brincar do Hospital Pediátrico de Coimbra www.mat.uc.pt/aprender

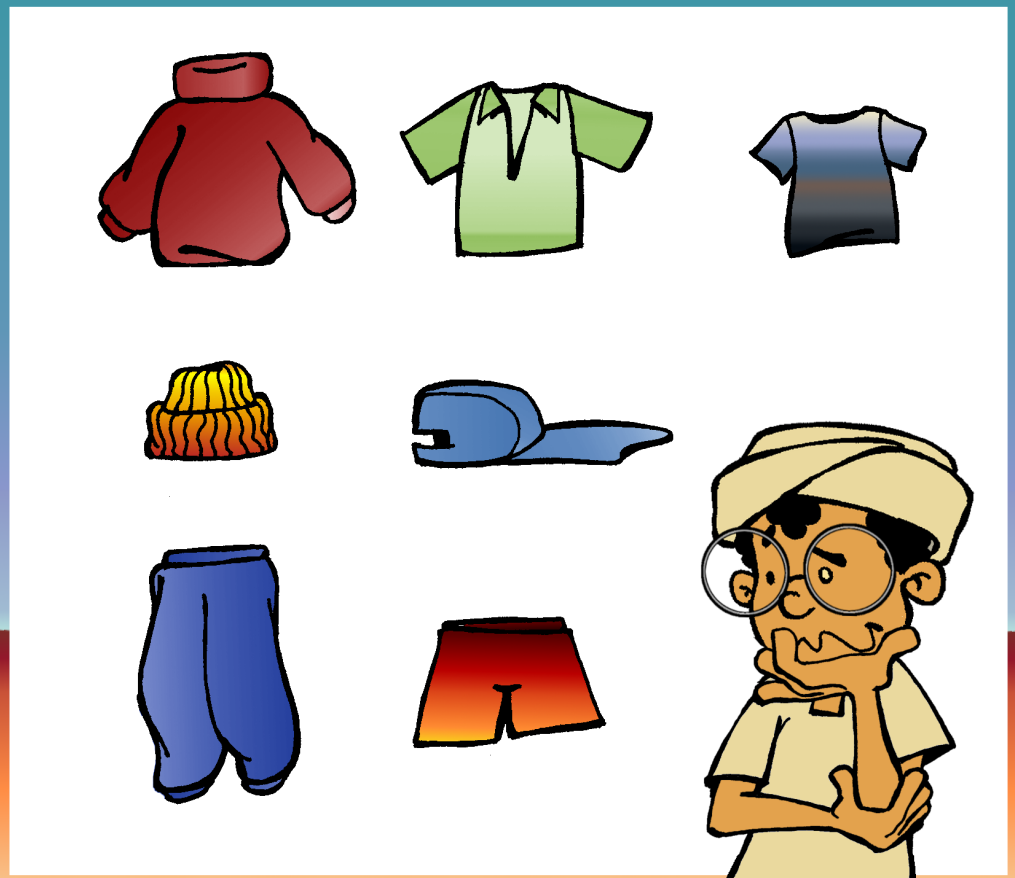

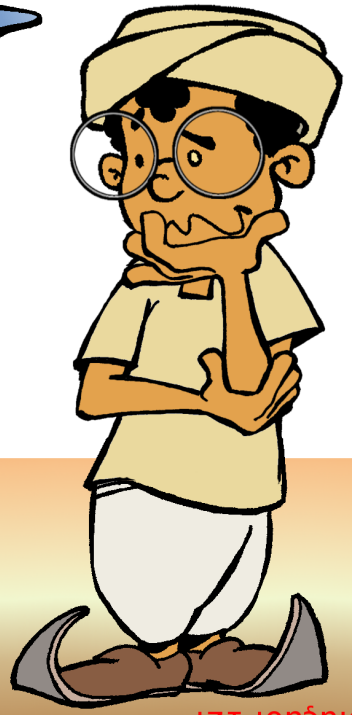

Para sair, o Zéfiro tem algumas opções de roupa.
De quantas formas diferentes se pode vestir combinando umas calças, uma camisola e um chapéu?

Solução: 12.

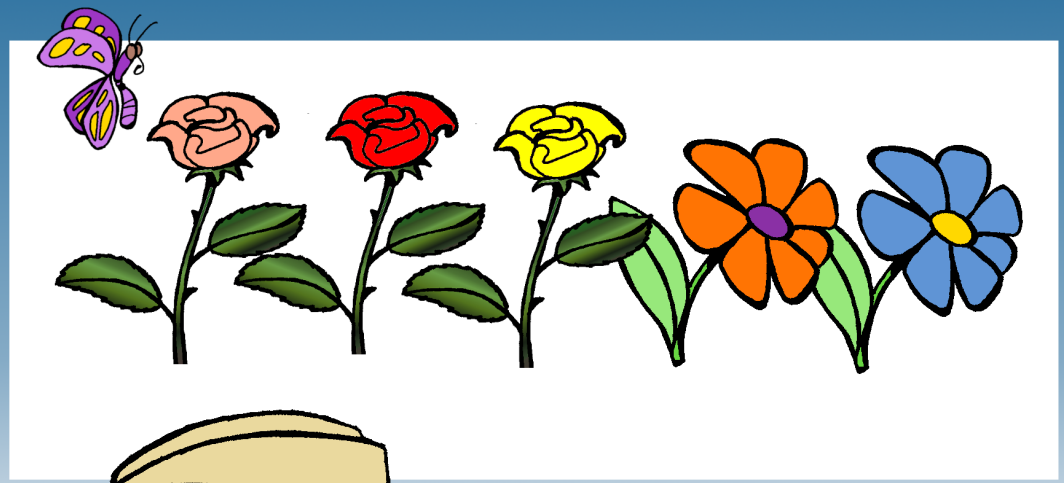

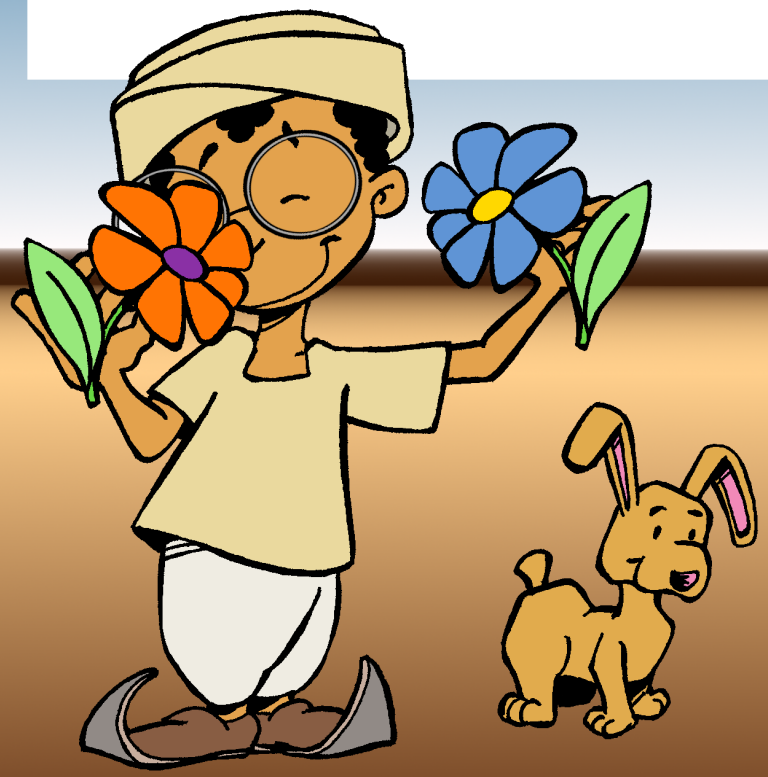

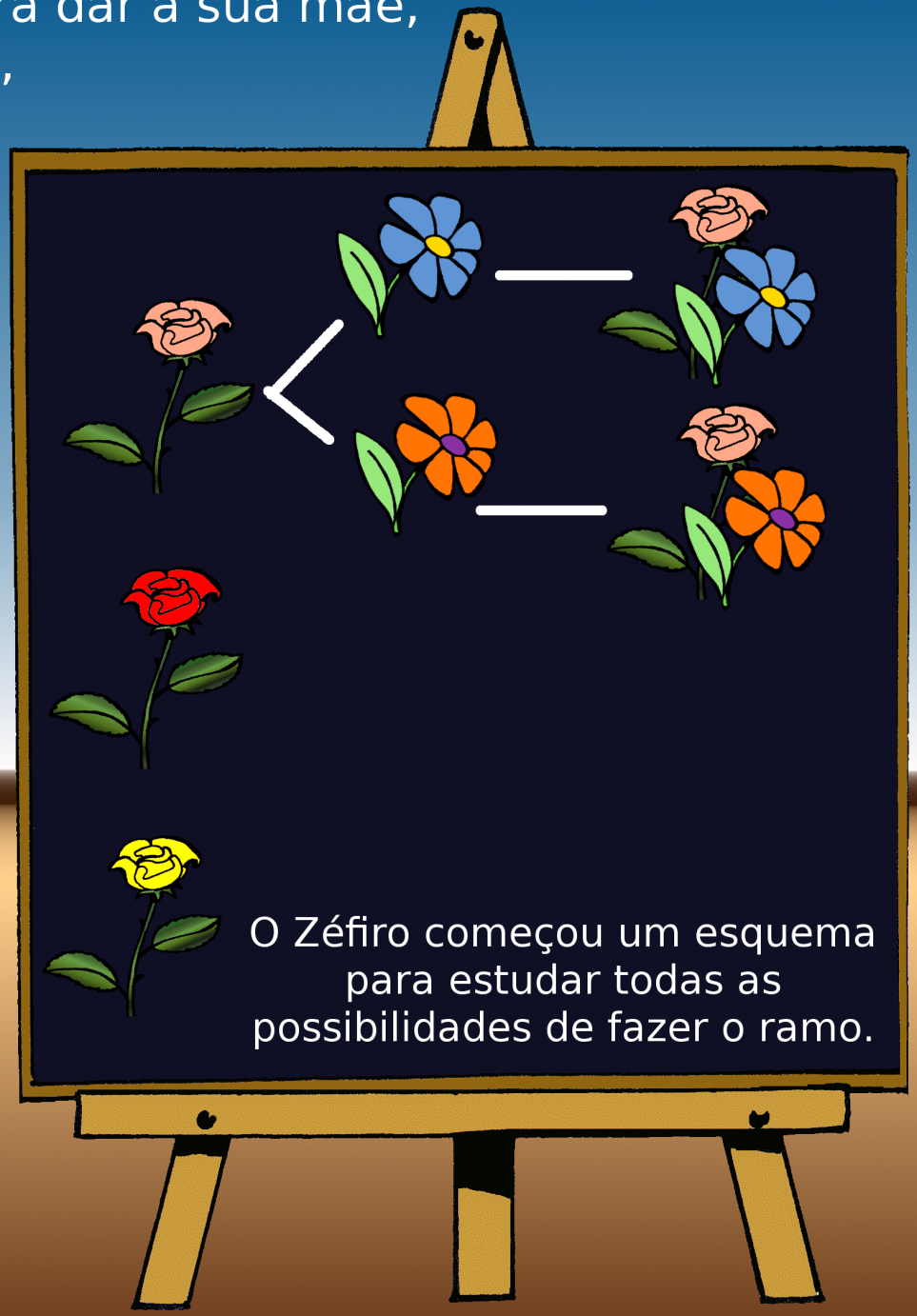

Para formar um raminho de duas flores para dar à sua mãe,
o Zéfiro quer usar duas espécies diferentes,
de entre as flores da figura

Solução: 6